MESURE - Longueurs (4/4) :
convertir des mesures de longueur (le plan d'un quartier)

Nom : .....

Date : .....

1/ Sur une feuille de brouillon, convertis en mètres les mesures figurant sur le plan. Calcule le trajet le plus court pour aller de...

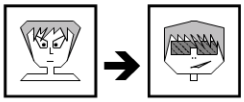

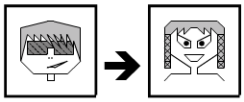

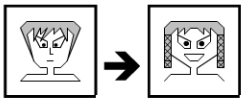

ECOLE → PISCINE =

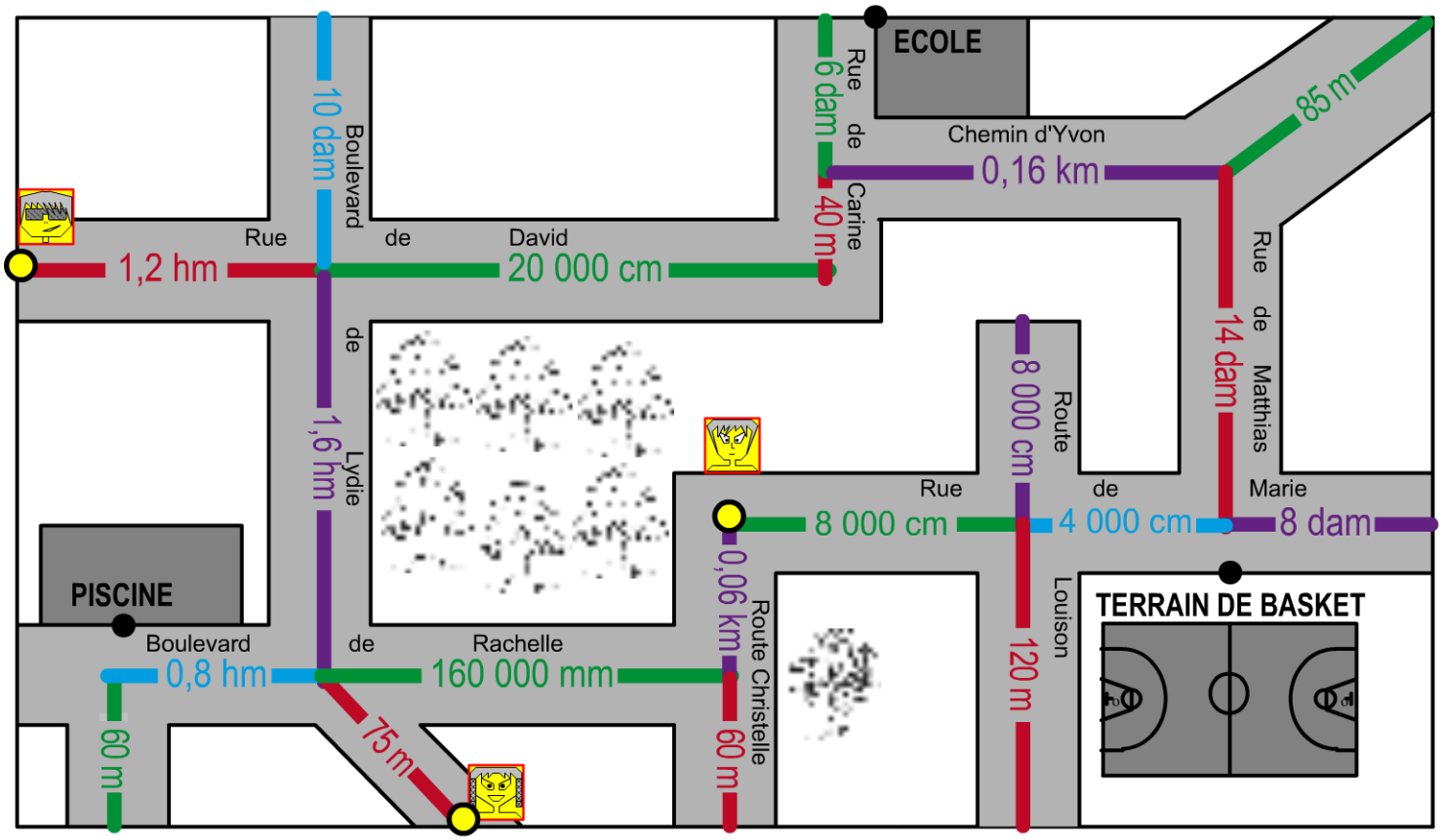

2/ 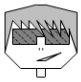 **veut aller au terrain de basket. Quel trajet sera le plus court ?**

Calcule :.....

.....

3/ Classe le boulevard de Rachelle, la route Louison et la rue de Carine dans l'ordre croissant de longueur.

.....

.....