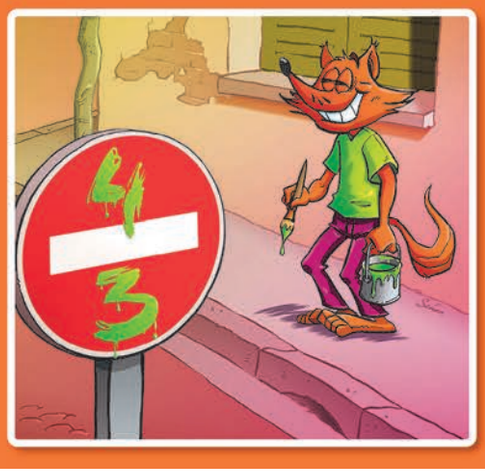

Fractions

N2

Fiche 1 : Fractions et partage (1)

1

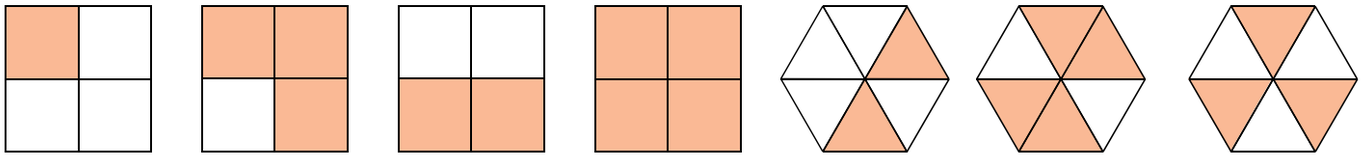

Indique quelle fraction de chaque figure représente la partie colorée.

a. ..... **b.** ..... **c.** ..... **d.** ..... **e.** ..... **f.** ..... **g.** .....

2

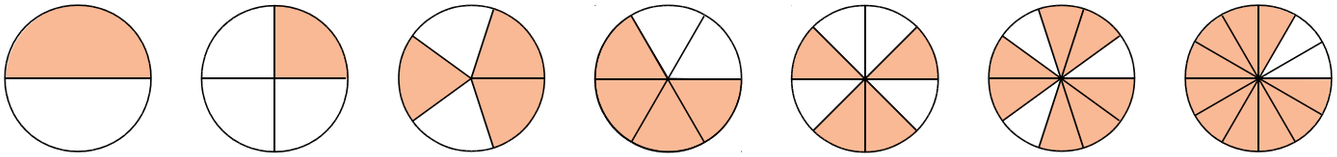

Indique quelle fraction de chaque disque représente la partie colorée.

a. ..... **b.** ..... **c.** ..... **d.** ..... **e.** ..... **f.** ..... **g.** .....

3

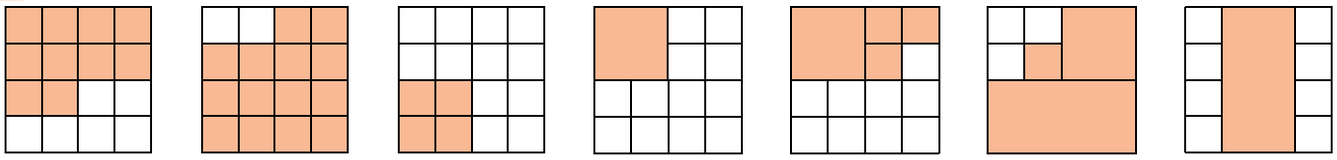

Indique quelle fraction de chaque carré représente la partie colorée.

a. ..... **b.** ..... **c.** ..... **d.** ..... **e.** ..... **f.** ..... **g.** .....

4 Complète les pointillés par une fraction.

a. Si 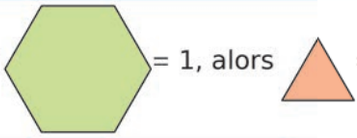 = 1, alors = ...

b. Si 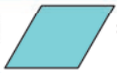 = 1, alors 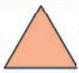 = ...

c. Si 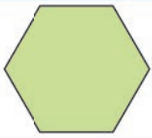 = 1, alors 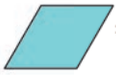 = ...

d. Si 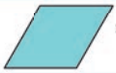 = 1, alors 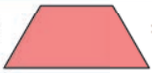 = ...

5 Pour chaque figure, écris la fraction de l'aire du grand carré que représente chaque morceau.

a.

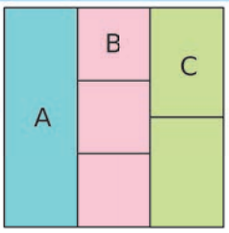

A = ...
B = ...
C = ...

b.

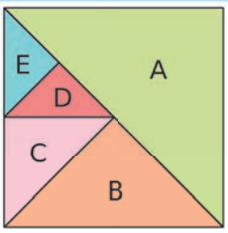

A = ...
B = ...
C = ...
D = ...
E = ...

c.

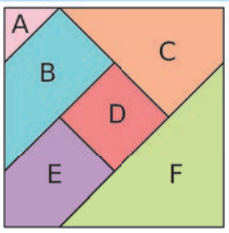

A = ... D = ...
B = ... E = ...
C = ... F = ...